GEOGRAFIA ESO

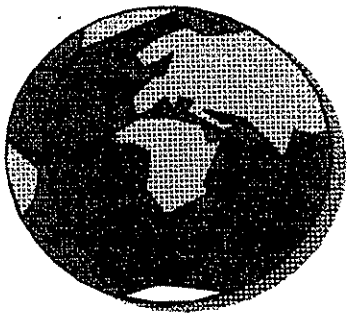

5

LA COSTA

NIVELL INICIAL

NOM _____

DATA _____

IES _____

PROGRAMA D'EDUCACIÓ COMPENSATÒRIA - COMARQUES GIRONINES

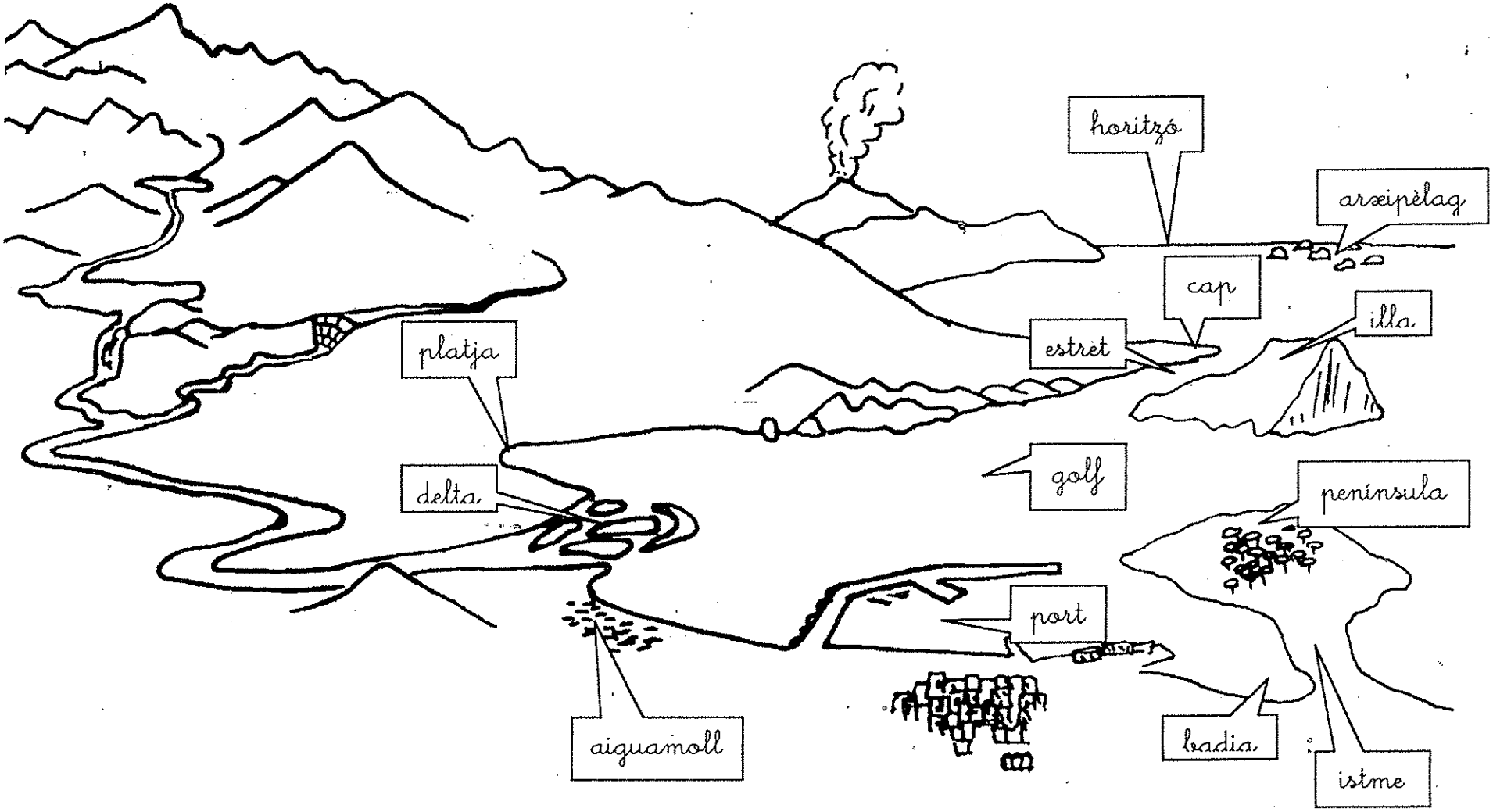

EL PAISATGE QUE VEIEM A LA COSTA:

EL PAISATGE QUE VEIEM A LA COSTA:
Pinta el mar de color blau i la costa de color groc.
Escriu els noms, mirant a la pàgina anterior.

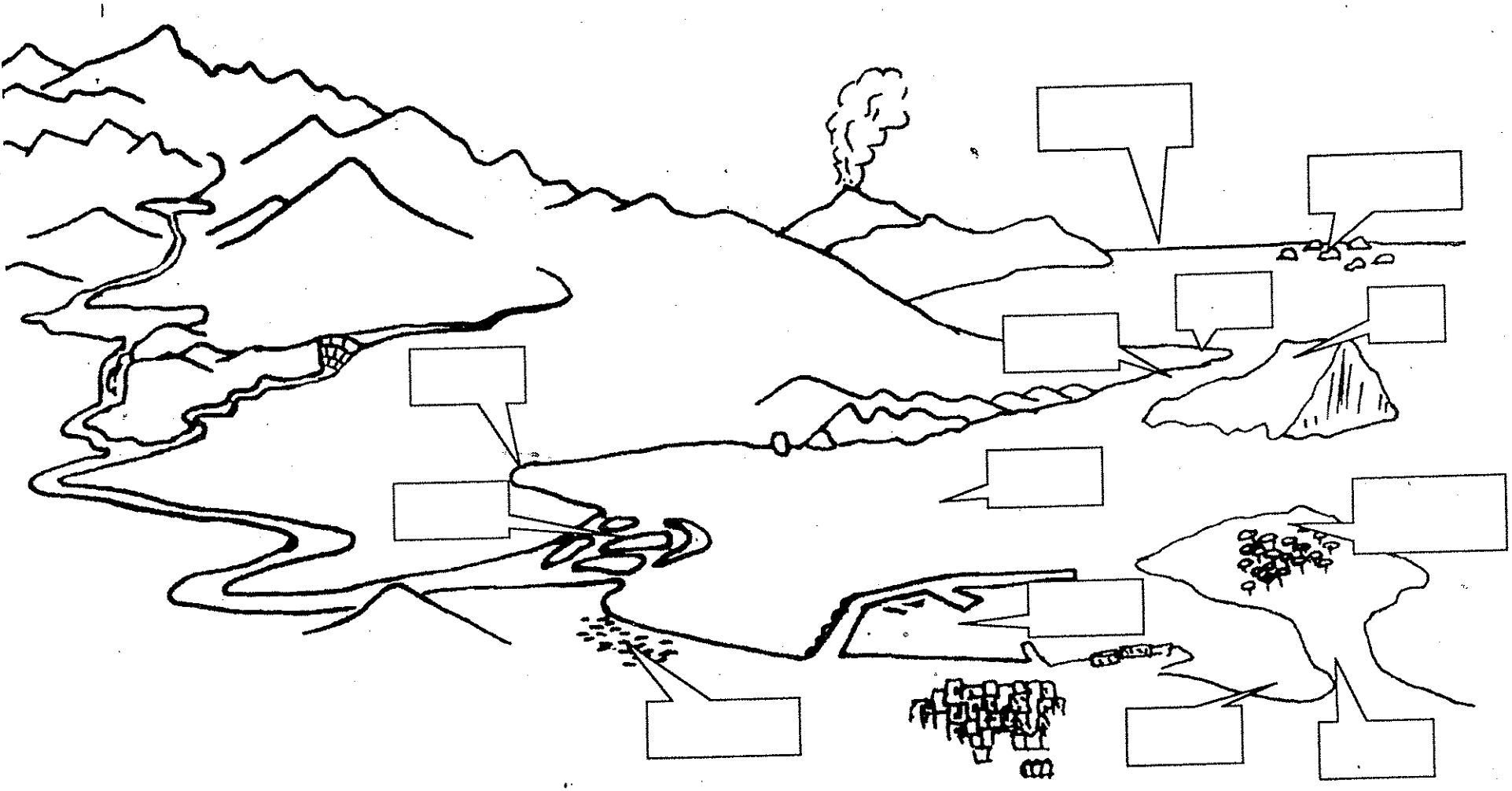

La terra que toca al mar és la costa.

.....

.....

.....

És una platja.

.....

.....

.....

Hi ha sorra.

.....

.....

.....

Aquesta costa té platja.

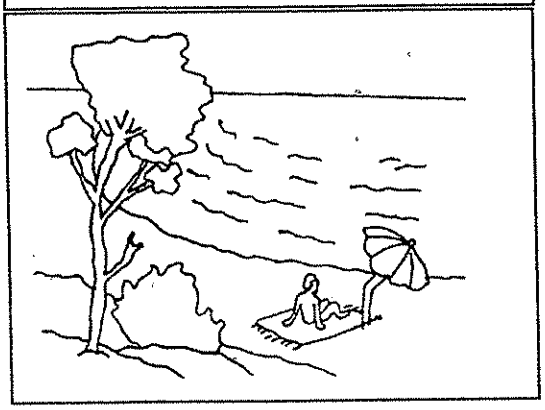

És un penya-segat.

.....

.....

.....

Hi ha roques.

.....

.....

.....

Aquesta costa té penya-segats.

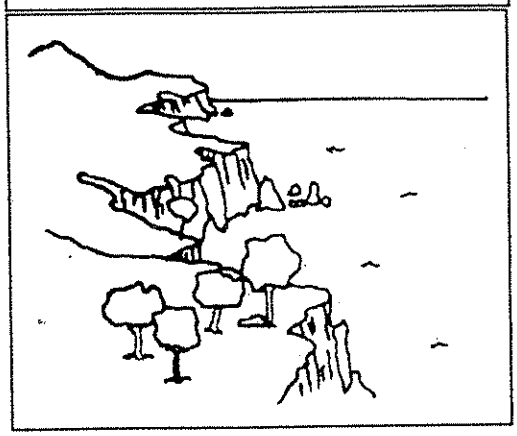

Un cap és una punta de terra que entra en el mar.

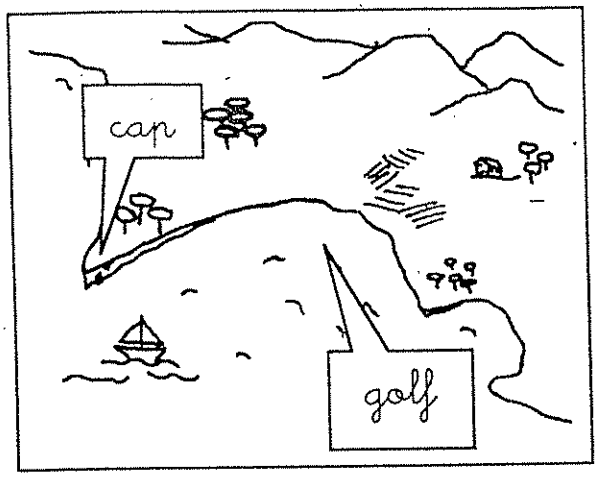

Un c.....

.....

.....

Un golf és un tros de mar que entra a la terra.

Un g.....

.....

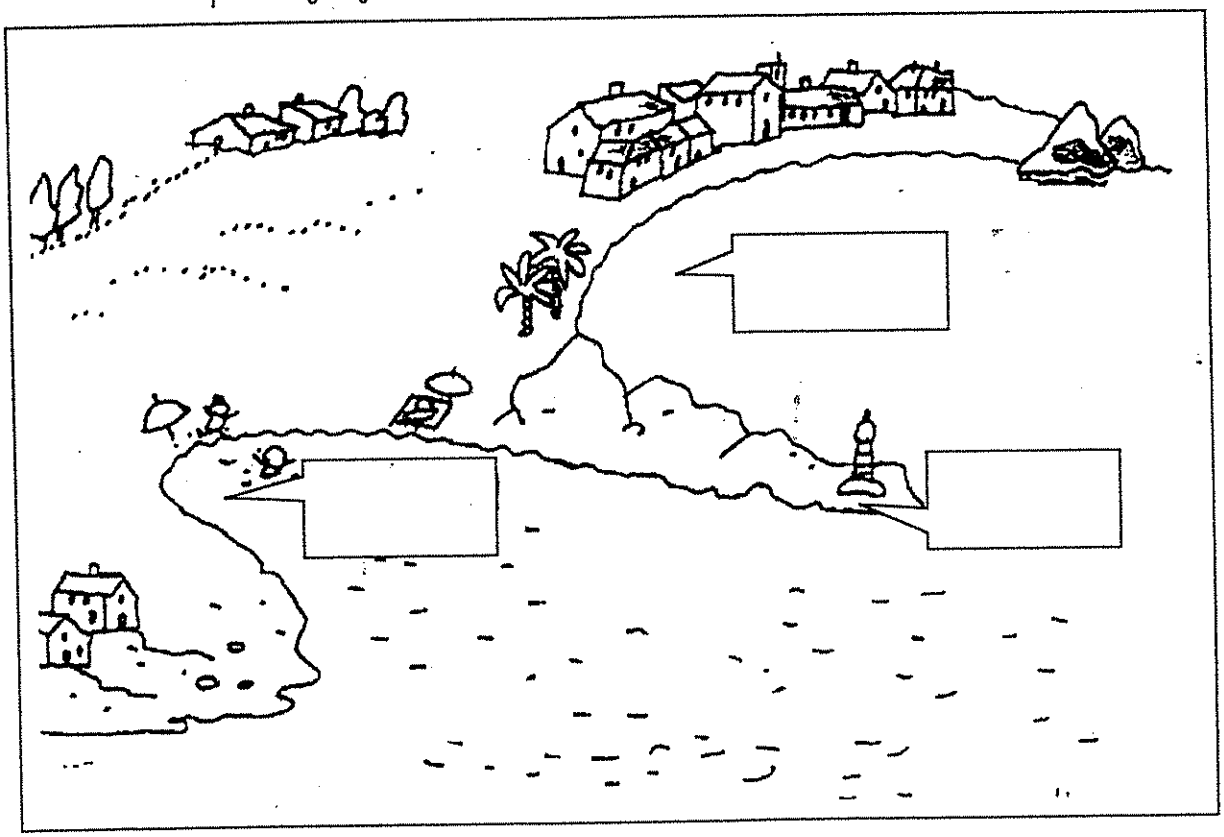

Escriu cap o golf en el dibuix següent:

Pinta el mar de color blau.

Pinta el cap de color marró.

Pinta el golf de color groc.

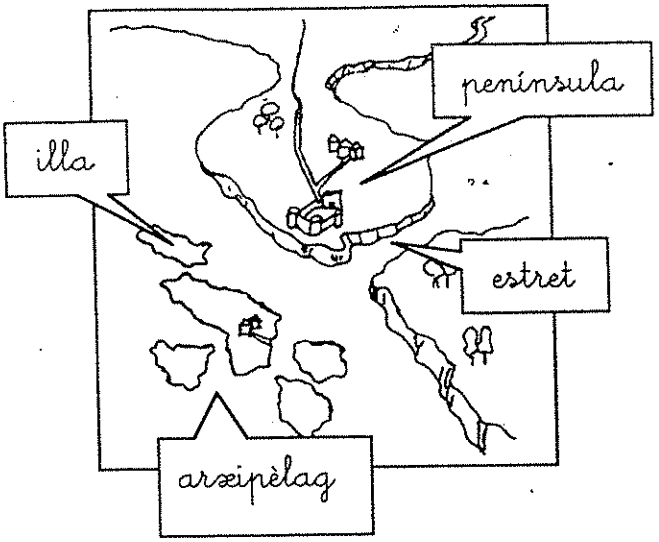

Una illa és un tros de terra envoltada d'aigua.

Una i .....

.....

.....

Un arxipèlag és un grup d'illes.

Un a .....

.....

Un estret és un pas de mar entre dues terres.

.....

Una península és un tros de terra envoltada de mar pertot arreu menys per una part.

.....

.....

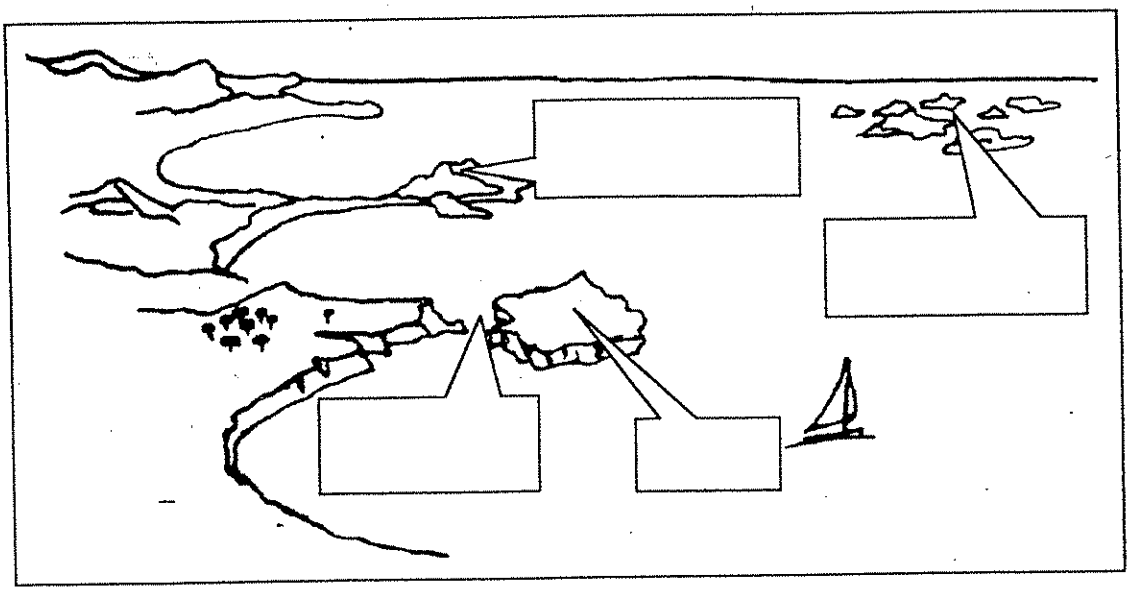

Escriu els noms de cada lloc:

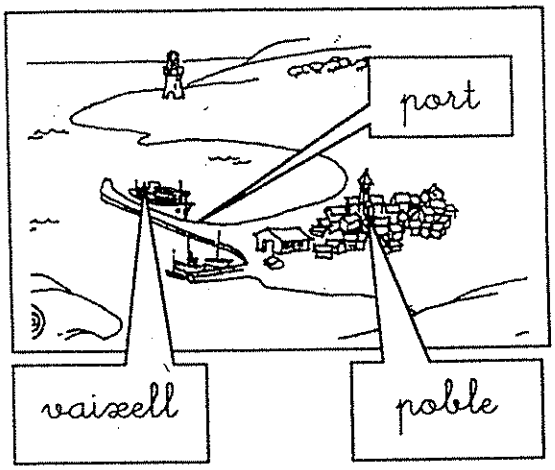

A la costa hi ha ports.

A.....

.....

Els ports els fan les persones

Els p.....

.....

Als ports hi ha barques i vaixells.

.....

Els ports estan a prop dels pobles.

.....

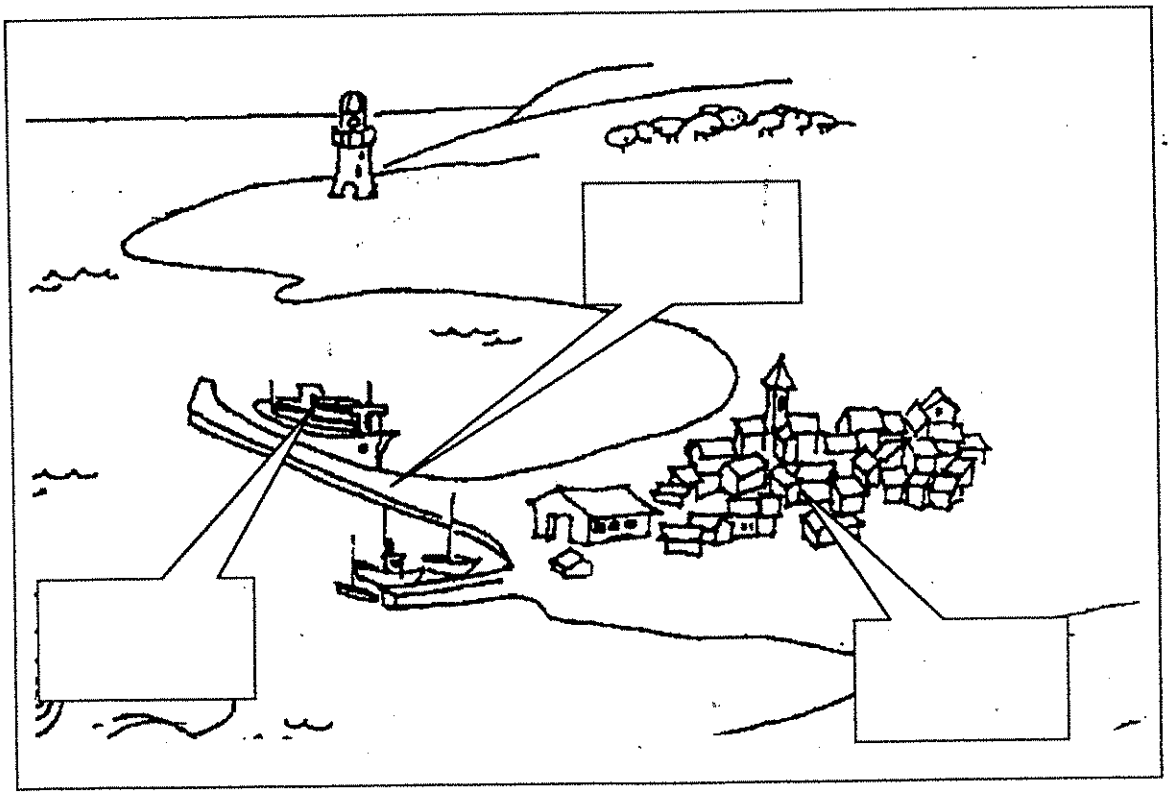

Escriu els noms.

Pinta el mar.

Busca els següents noms a la sopa de lletres:
illa, estret, golf, cap, platja, port, costa, arxipèlag, sorra, roca, penya-segat, península.

C	O	S	T	A	Z	X	C	V	T	N	U	I
O	P	J	F	E	P	O	R	T	A	Z	S	E
L	O	P	E	N	Y	A	-	S	E	G	A	T
T	T	E	G	C	S	E	G	J	I	L	O	P
C	O	N	G	O	L	F	R	Y	M	S	J	O
A	N	Í	N	U	T	G	O	S	R	O	V	E
P	R	N	O	M	J	S	C	P	L	R	N	S
Q	A	S	B	P	E	R	A	G	K	R	E	T
A	E	U	N	L	M	T	E	T	J	A	S	R
S	D	L	J	A	N	Y	A	V	U	G	X	E
D	B	A	I	T	B	L	I	L	L	A	R	T
E	G	O	T	J	S	L	X	D	F	S	F	I
R	T	M	A	A	R	X	I	P	È	L	A	G

Escriu amb lletra d'impremta:

Illa..... ILLA

Golf..... _ _ _ _

Platja..... _ _ _ _ _ _

Península..... _ _ _ _ _ _ _ _ _

Cap..... _ _ _

estret..... E_ _ _ _

arxipèlag..... _ _ _ _ _ _ _ _ _

port..... _ _ _ _

costa..... _ _ _ _ _

penya-segat..... _ _ _ _ _ _ _ _ _ _

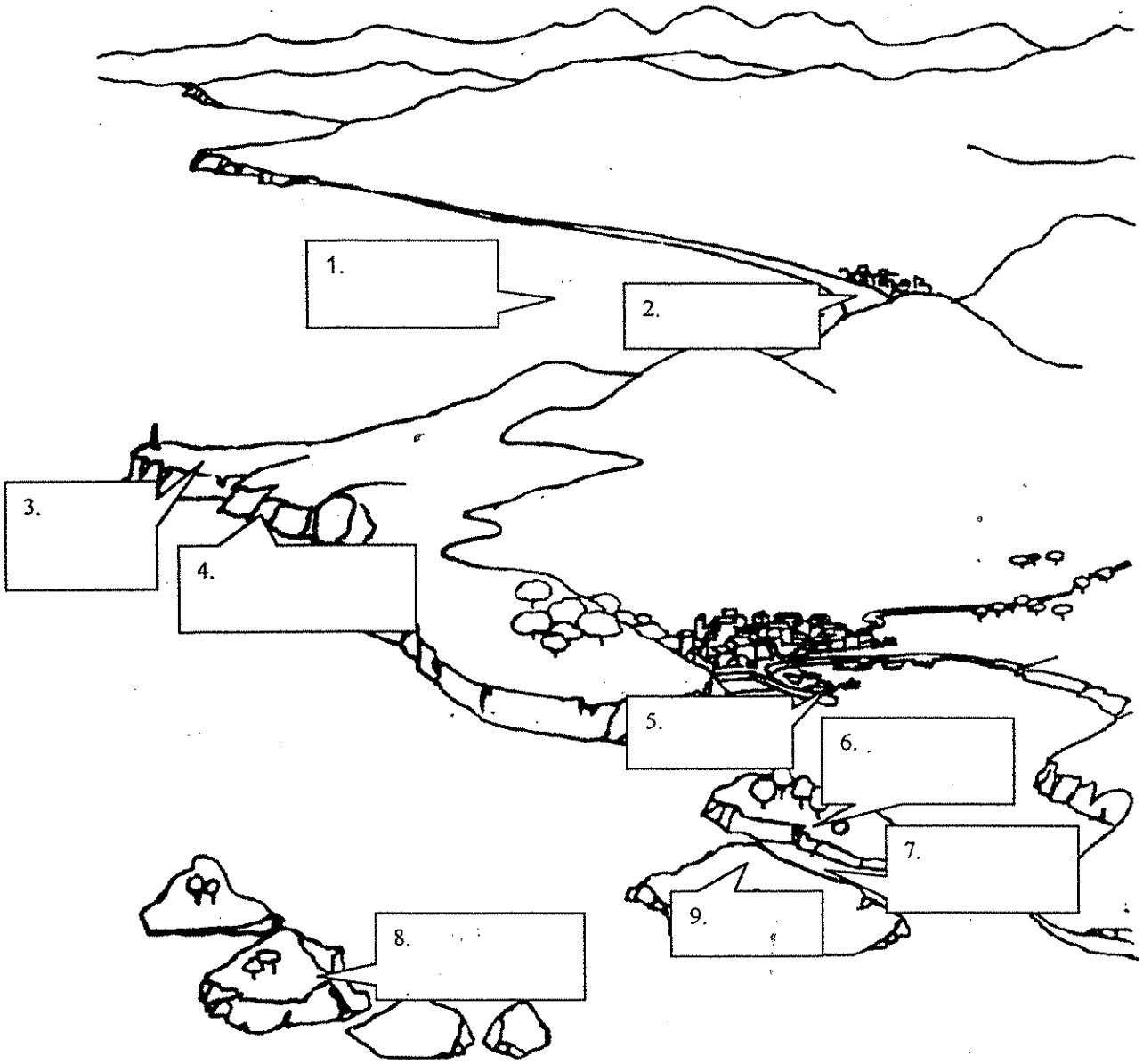

Escriu els noms dins els quadres:

1. golf
2. platja
3. cap
4. penya-segat
5. port
6. península
7. estret
8. illa
9. arxipèlag

AVALUACIÓ

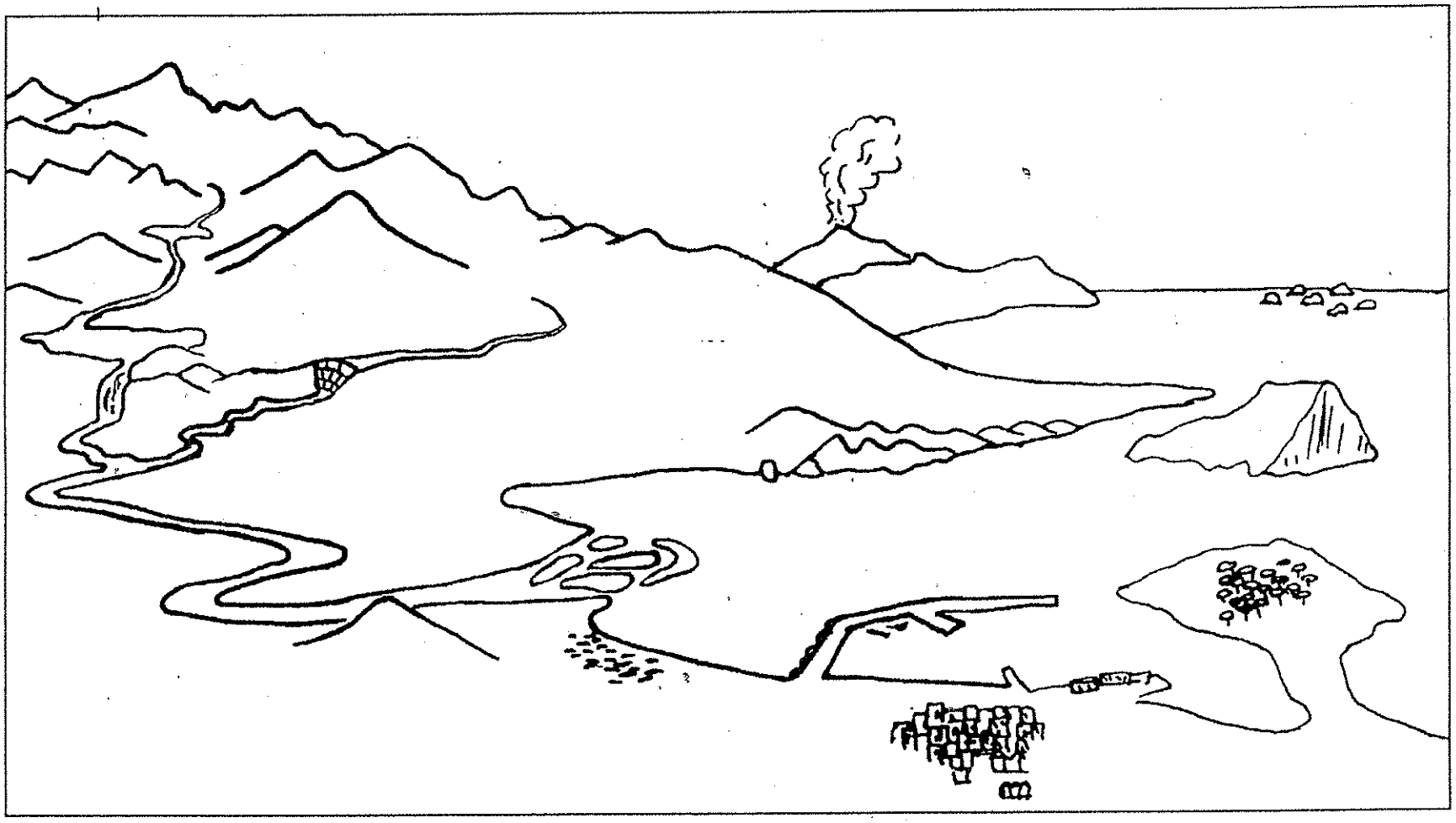

Posa els noms que coneguis dels llocs de la costa que hi ha en el dibuix següent: